FUNDACIÓ DE CULTURA
I PROMOCIÓ SOCIAL
COL·LEGI SANT JOSEP
www.stjosep.com / fcps@stjosep.com

5 – 3 = 2	X X X ○ ○
4 – 2 = ☐	○ ○ ○ ○
3 – 2 = ☐	○ ○ ○
5 – 1 = ☐	○ ○ ○ ○ ○
4 – 3 = ☐	○ ○ ○ ○
5 – 4 = ☐	○ ○ ○ ○ ○
2 – 1 = ☐	○ ○

Càlcul. Resta.

Segueix el model

i escriu el resultat.

FUNDACIÓ DE CULTURA
I PROMOCIÓ SOCIAL
COL·LEGI SANT JOSEP
www.stjosep.com / fcps@stjosep.com

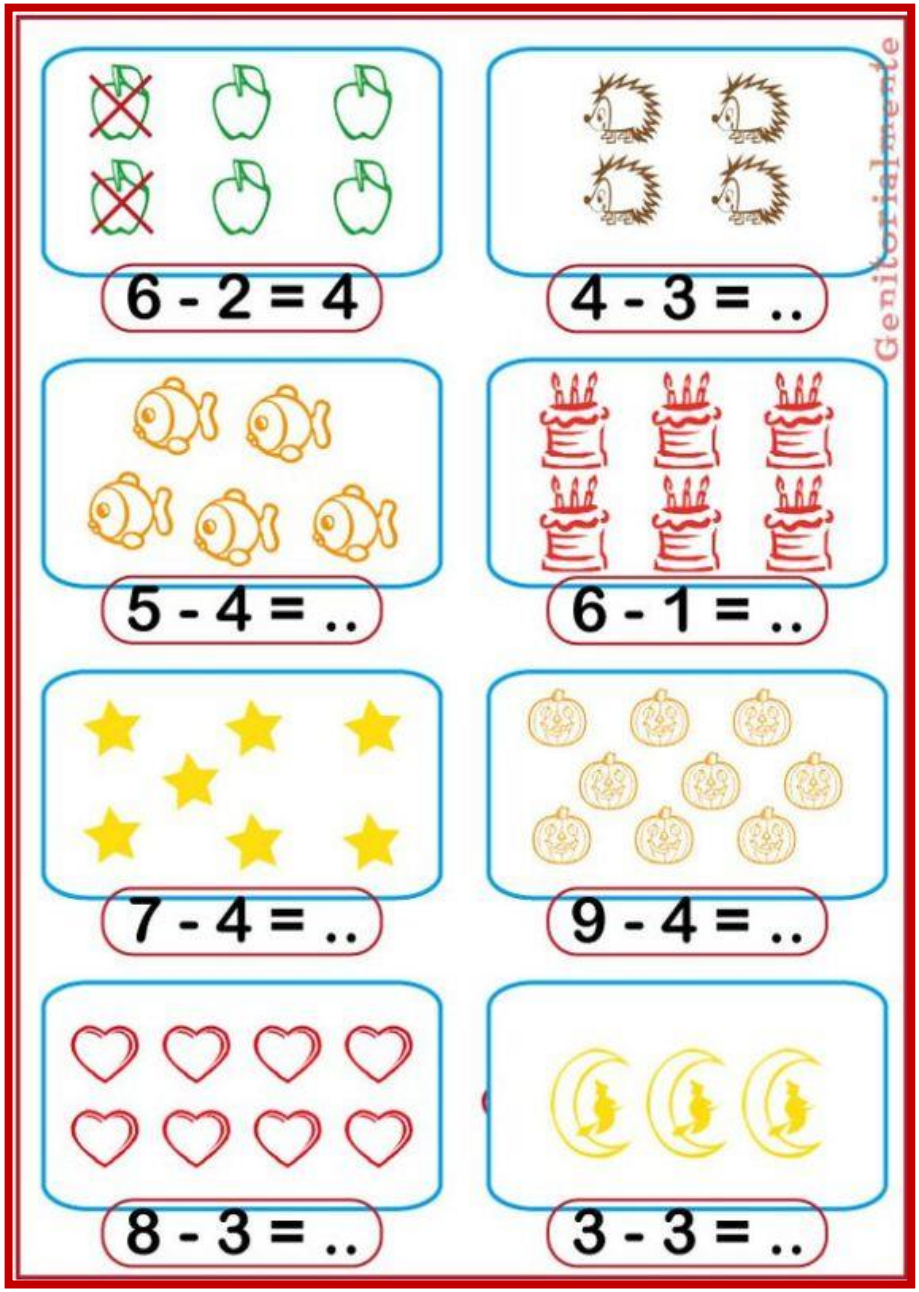

Càlcul.Resta.

Segueix el model i escriu el resultat.